Štejemo oglišča in stranice

Naloga 1.

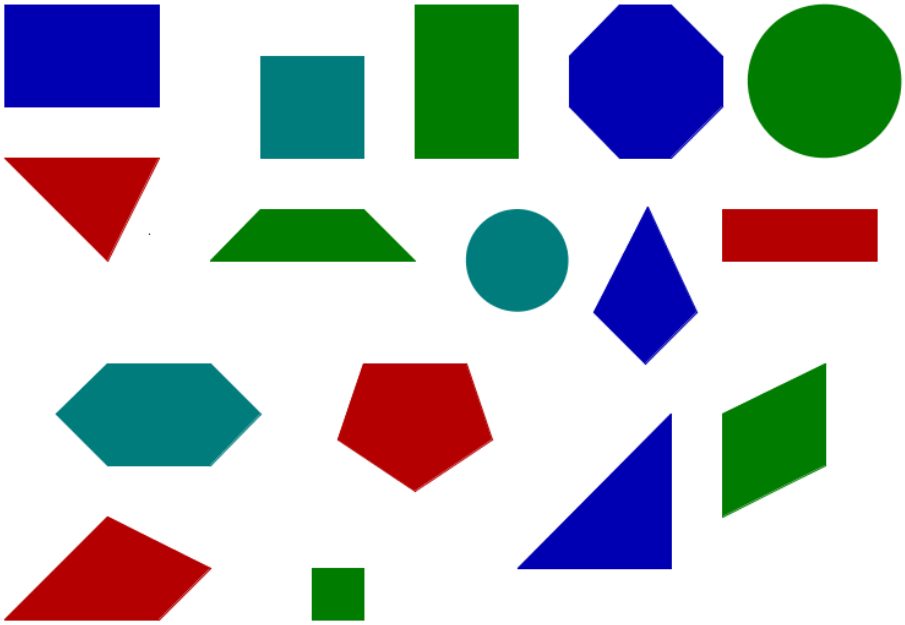

Z modro barvico obkroži kvadrate, z rdečo pravokotnike, ki niso kvadrati, z zeleno pa ostale štirikotnike.

Naloga 2.

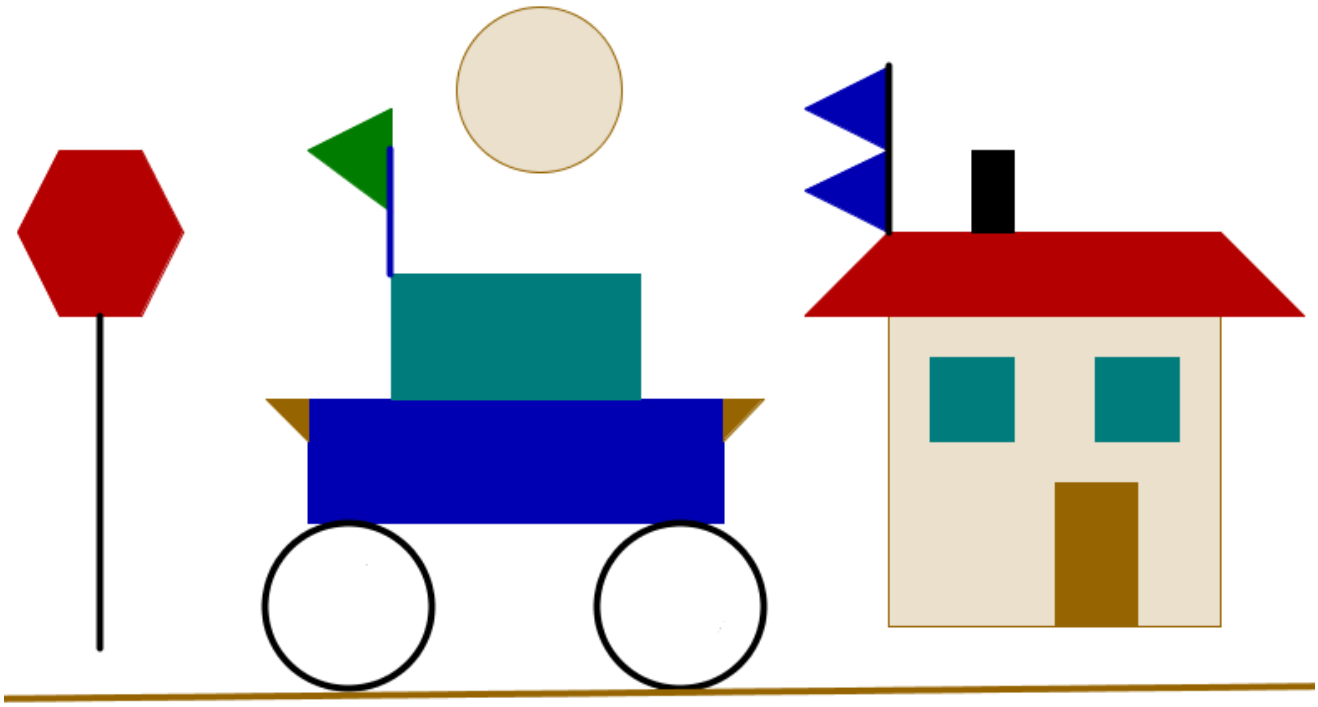

Oglej si sliko in ugotovi, koliko kvadratov, pravokotnikov, trikotnikov, krogov in koliko šestkotnikov je narisanih.

Izvedbo projekta e-um je omogočilo sofinanciranje Evropskega socialnega sklada in MŠŠ.

Naloga 1.

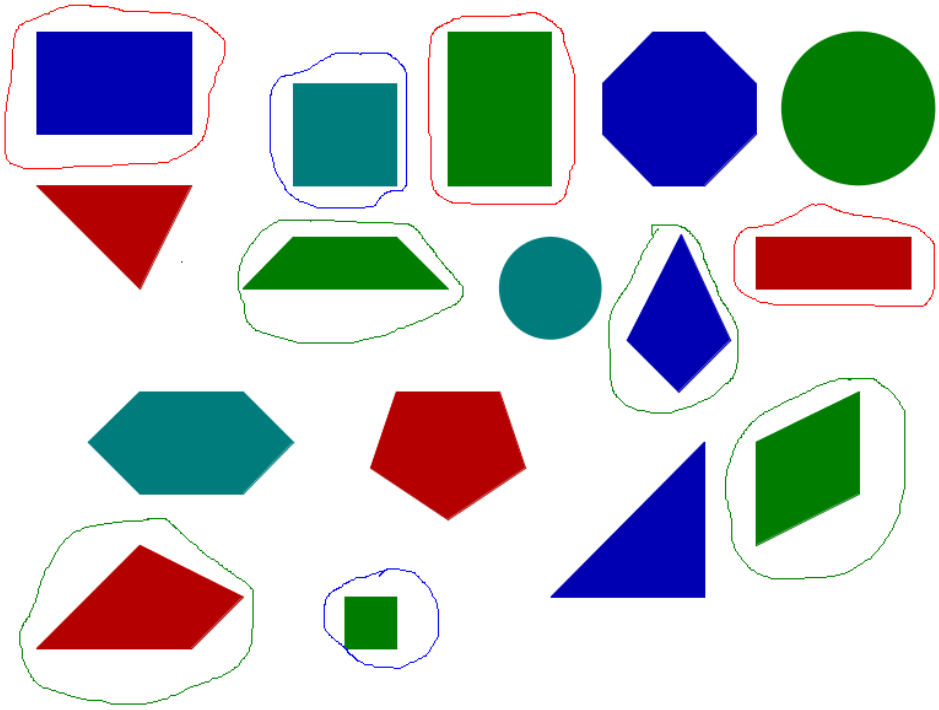

Naloga 2. Na sliki so trije kvadrati (hiša in njena okna), štirje pravokotniki, ki niso kvadrati (dimnik, vrata, dva za vozilo), pet trikotnikov (trije v zastavicah ter po en na sprednjem in zadnjem delu vozila), trije krogi ter en šestkotnik. Vseh pravokotnikov je sedem.

Izvedbo projekta e-um je omogočilo sofinanciranje Evropskega socialnega sklada in MŠŠ.